Więcej arkuszy maturalnych: romatematycznie.pl

CENTRALNA KOMISJA EGZAMINACYJNA

Arkusz zawiera informacje prawnie chronione do momentu rozpoczęcia egzaminu.

MMA 2019

UZUPEŁNIA ZDAJĄCY

KOD | **PESEL**

miejsce na naklejkę

EGZAMIN MATURALNY Z MATEMATYKI

POZIOM ROZSZERZONY

DATA: **9 maja 2019 r.**
GODZINA ROZPOCZĘCIA: **9:00**
CZAS PRACY: **180 minut**
LICZBA PUNKTÓW DO UZYSKANIA: **50**

UZUPEŁNIA ZESPÓŁ NADZORUJĄCY

Uprawnienia zdającego do:
- ☐ dostosowania kryteriów oceniania
- ☐ nieprzenoszenia zaznaczeń na kartę

NOWA FORMUŁA

Instrukcja dla zdającego

1. Sprawdź, czy arkusz egzaminacyjny zawiera 22 strony (zadania 1–15). Ewentualny brak zgłoś przewodniczącemu zespołu nadzorującego egzamin.
2. Rozwiązania zadań i odpowiedzi wpisuj w miejscu na to przeznaczonym.
3. Odpowiedzi do zadań zamkniętych (1–4) zaznacz na karcie odpowiedzi w części karty przeznaczonej dla zdającego. Zamaluj ■ pola do tego przeznaczone. Błędne zaznaczenie otocz kółkiem ◉ i zaznacz właściwe.
4. W zadaniu 5. wpisz odpowiednie cyfry w kratki pod treścią zadania.
5. Pamiętaj, że pominięcie argumentacji lub istotnych obliczeń w rozwiązaniu zadania otwartego (6–15) może spowodować, że za to rozwiązanie nie otrzymasz pełnej liczby punktów.
6. Pisz czytelnie i używaj tylko długopisu lub pióra z czarnym tuszem lub atramentem.
7. Nie używaj korektora, a błędne zapisy wyraźnie przekreśl.
8. Pamiętaj, że zapisy w brudnopisie nie będą oceniane.
9. Możesz korzystać z zestawu wzorów matematycznych, cyrkla i linijki oraz kalkulatora prostego.
10. Na tej stronie oraz na karcie odpowiedzi wpisz swój numer PESEL i przyklej naklejkę z kodem.
11. Nie wpisuj żadnych znaków w części przeznaczonej dla egzaminatora.

MMA-R1_1P-192

Układ graficzny
© CKE 2015

MMA 2019

W każdym z zadań od 1. do 4. wybierz i zaznacz na karcie odpowiedzi poprawną odpowiedź.

Zadanie 1. (0–1)

Dla dowolnych liczb $x>0$, $x\neq 1$, $y>0$, $y\neq 1$ wartość wyrażenia $\left(\log_{\frac{1}{x}} y\right)\cdot\left(\log_{\frac{1}{y}} x\right)$ jest równa

A. $x\cdot y$ **B.** $\frac{1}{x\cdot y}$ **C.** -1 **D.** 1

Zadanie 2. (0–1)

Liczba $\cos^2 105^\circ-\sin^2 105^\circ$ jest równa

A. $-\frac{\sqrt{3}}{2}$ **B.** $-\frac{1}{2}$ **C.** $\frac{1}{2}$ **D.** $\frac{\sqrt{3}}{2}$

Zadanie 3.

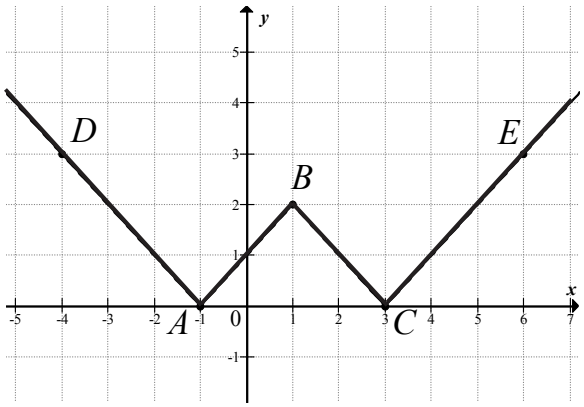

(0–1)

Na rysunku przedstawiono fragment wykresu funkcji $y=f(x)$, który jest złożony z dwóch półprostych AD i CE oraz dwóch odcinków AB i BC, gdzie $A=(-1,0)$, $B=(1,2)$, $C=(3,0)$, $D=(-4,3)$, $E=(6,3)$.

Wzór funkcji f to

A. $f(x)=|x+1|+|x-1|$

B. $f(x)=||x-1|-2|$

C. $f(x)=||x-1|+2|$

D. $f(x)=|x-1|+2$

Zadanie 4. (0–1)

Zdarzenia losowe A i B zawarte w Ω są takie, że prawdopodobieństwo $P(B')$ zdarzenia B', przeciwnego do zdarzenia B, jest równe $\frac{1}{4}$. Ponadto prawdopodobieństwo warunkowe $P(A\mid B)=\frac{1}{5}$. Wynika stąd, że

A. $P(A\cap B)=\frac{1}{20}$ **B.** $P(A\cap B)=\frac{4}{15}$ **C.** $P(A\cap B)=\frac{3}{20}$ **D.** $P(A\cap B)=\frac{4}{5}$

Więcej arkuszy maturalnych: romatematycznie.pl

BRUDNOPIS

Zadanie 5. (0–2)

Oblicz granicę

$$\lim_{n\to\infty}\left(\frac{9n^3+11n^2}{7n^3+5n^2+3n+1}-\frac{n^2}{3n^2+1}\right)$$

Wpisz w poniższe kratki – od lewej do prawej – trzy kolejne cyfry po przecinku rozwinięcia dziesiętnego otrzymanego wyniku.

Więcej arkuszy maturalnych: romatematycznie.pl

Zadanie 6. (0–3)

Rozważamy wszystkie liczby naturalne pięciocyfrowe zapisane przy użyciu cyfr $1, 3, 5, 7, 9$, bez powtarzania jakiejkolwiek cyfry. Oblicz sumę wszystkich takich liczb.

Odpowiedź: ..... .

Wypełnia egzaminator	Nr zadania	5.	6.
	Maks. liczba pkt	2	3
	Uzyskana liczba pkt		

Więcej arkuszy maturalnych: romatematycznie.pl

Zadanie 7. (0–2)

Punkt $P = (10, 2429)$ leży na paraboli o równaniu $y = 2x^2 + x + 2219$. Prosta o równaniu kierunkowym $y = ax + b$ jest styczna do tej paraboli w punkcie P. Oblicz współczynnik b.

Odpowiedź: ..... .

Więcej arkuszy maturalnych: romatematycznie.pl

Zadanie 8. (0–3)

Udowodnij, że dla dowolnych dodatnich liczb rzeczywistych x i y, takich że $x < y$, i dowolnej dodatniej liczby rzeczywistej a, prawdziwa jest nierówność $\frac{x+a}{y+a} + \frac{y}{x} > 2$.

Wypełnia egzaminator	Nr zadania	7.	8.
	Maks. liczba pkt	2	3
	Uzyskana liczba pkt		

Zadanie 9. (0–3)

Dany jest trójkąt równoramienny ABC, w którym $|AC|=|BC|$. Na ramieniu AC tego trójkąta wybrano punkt M ($M \neq A$ i $M \neq C$), a na ramieniu BC wybrano punkt N, w taki sposób, że $|AM|=|CN|$. Przez punkty M i N poprowadzono proste prostopadłe do podstawy AB tego trójkąta, które wyznaczają na niej punkty S i T. Udowodnij, że $|ST|=\frac{1}{2}|AB|$.

Więcej arkuszy maturalnych: romatematycznie.pl

Wypełnia egzaminator	Nr zadania	9.
	Maks. liczba pkt	3
	Uzyskana liczba pkt	

Zadanie 10. (0–4)

Punkt D leży na boku AB trójkąta ABC oraz $|AC| = 16$, $|AD| = 6$, $|CD| = 14$ i $|BC| = |BD|$. Oblicz obwód trójkąta ABC.

Więcej arkuszy maturalnych: romatematycznie.pl

Odpowiedź: ..... .

Wypełnia egzaminator	Nr zadania	10.
	Maks. liczba pkt	4
	Uzyskana liczba pkt	

Zadanie 11. (0–6)

Dane są okręgi o równaniach $x^2+y^2-12x-8y+43=0$ i $x^2+y^2-2ax+4y+a^2-77=0$. Wyznacz wszystkie wartości parametru a, dla których te okręgi mają dokładnie jeden punkt wspólny. Rozważ wszystkie przypadki.

Więcej arkuszy maturalnych: romatematycznie.pl

Odpowiedź: ..... .

Wypełnia egzaminator	Nr zadania	11.
	Maks. liczba pkt	6
	Uzyskana liczba pkt	

Zadanie 12. (0–6)

Trzywyrazowy ciąg (a, b, c) o wyrazach dodatnich jest arytmetyczny, natomiast ciąg $\left(\frac{1}{a}, \frac{2}{3b}, \frac{1}{2a+2b+c}\right)$ jest geometryczny. Oblicz iloraz ciągu geometrycznego.

Więcej arkuszy maturalnych: romatematycznie.pl

Odpowiedź: ..... .

Wypełnia egzaminator	Nr zadania	12.
	Maks. liczba pkt	6
	Uzyskana liczba pkt	

Więcej arkuszy maturalnych: romatematycznie.pl

Zadanie 13. (0–6)

Wielomian określony wzorem $W(x)=2x^3+\left(m^3+2\right)x^2-11x-2(2m+1)$ jest podzielny przez dwumian $(x-2)$ oraz przy dzieleniu przez dwumian $(x+1)$ daje resztę 6. Oblicz m i dla wyznaczonej wartości m rozwiąż nierówność $W(x)\le 0$.

Więcej arkuszy maturalnych: romatematycznie.pl

Odpowiedź: ..... .

Wypełnia egzaminator	Nr zadania	13.
	Maks. liczba pkt	6
	Uzyskana liczba pkt	

Zadanie 14. (0–4)

Rozwiąż równanie $(\cos x)\left[\sin\left(x-\frac{\pi}{3}\right)+\sin\left(x+\frac{\pi}{3}\right)\right]=\frac{1}{2}\sin x$.

Więcej arkuszy maturalnych: romatematycznie.pl

Odpowiedź: ..... .

Wypełnia egzaminator	Nr zadania	14.
	Maks. liczba pkt	4
	Uzyskana liczba pkt	

Więcej arkuszy maturalnych: romatematycznie.pl

Zadanie 15. (0–7)

Rozważmy wszystkie graniastosłupy prawidłowe trójkątne o objętości $V = 2$. Wyznacz długości krawędzi tego z rozważanych graniastosłupów, którego pole powierzchni całkowitej jest najmniejsze. Oblicz to najmniejsze pole.

Więcej arkuszy maturalnych: romatematycznie.pl

Odpowiedź: ..... .

Wypełnia egzaminator	Nr zadania	15.
	Maks. liczba pkt	7
	Uzyskana liczba pkt	

Więcej arkuszy maturalnych: romatematycznie.pl

BRUDNOPIS *(nie podlega ocenie)*